1. Na listech CLM a Histogramy otestujte platnost centrální limitní věty podle zadání.
2. Na listu Velikost vzorku otestujte konvergenci průměru.
3. Pokud vám to nestačí, zkopírujte součty ze sloupce R na listu CLM do Statistiky, vykreslete

e histogram o 10 sloupcích a testujte Shapiro-Wilkovým testem normalitu.

1.

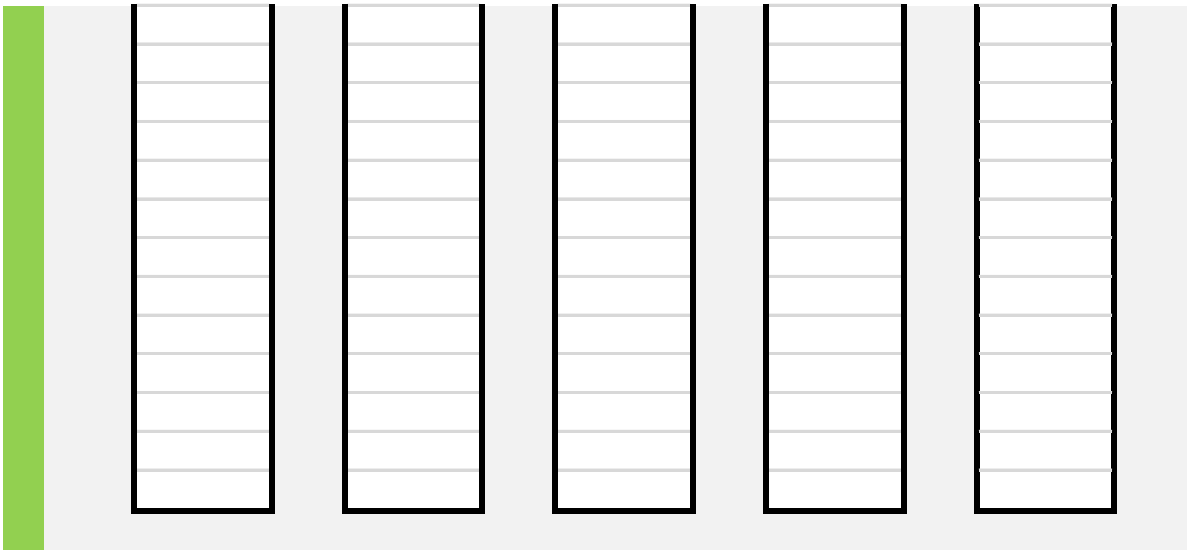

Použijte vhodné funkce k vygenerování náhodných čísel odpovídajících 200 hodům šestistě
2. Opakujte tentýž postup pro oblasti ve sloupcích F, H, J, L , N a P.
3. Pomocí funkce COUNTIF() spočtěte četnosti jednotlivých čísel na kostkách ve sloupcích D, I
3.

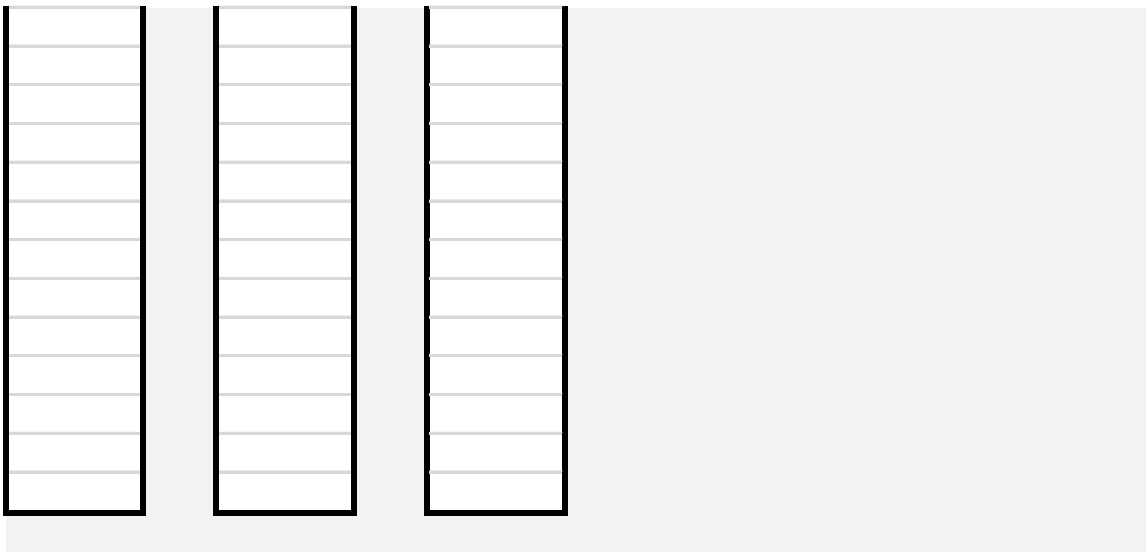

Na list Histogramy vložte sloupcový graf (histogram) se šesti sloupci, jejichž výška odpovídá
4. Použijte funkci SUMA() a do oblasti R12:R211 vložte řádkové součty předchozích osmi slou
5. Na list Histogramy vložte sloupcový graf (histogram) se 12 sloupci, jejichž výška odpovídá č
6. Okomentujte, proč se tvary obou histrogramů liší a co z nich lze vyčíst.

| 1. kostka | 2. kostka | 3. kostka | 4. kostka | 5. kostka |
|---|---|---|---|---|
| | | | | |

ěnnou kostkou (tj. celá čísla od 1 do 6). Tato čísla vepiště do oblasti D13:D212.

F, H, J, L, N a P.
á četnosti jednotlivých čísel na kostce.
pců (tj. celá čísla od 8 do 48). Pomocí funkce COUNTIFS() spočtěte četnosti v uvedených rozmez
etnosti hodnot v rozmezích 7-9, 10-12, 13-15, 16-18, 19-21, 22-24, 25-27, 28-30, 31-33, 34-36,

| 6. kostka | 7. kostka | součet |
|---|---|---|
| | | |

Četnosti:

| | |
|---|---|
| Četnost čísla 1 : | |
| Četnost čísla 2 : | |
| Četnost čísla 3 : | |
| Četnost čísla 4 : | |
| Četnost čísla 5 : | |
| Četnost čísla 6 : | |

ích.
37-39, 40-42.

| | | |
|---|---|---|
| Četnost v rozmezí | 7 - 9 : | |
| Četnost v rozmezí | 10 - 12 : | |
| Četnost v rozmezí | 13 - 15 : | |
| Četnost v rozmezí | 16 - 18 : | |
| Četnost v rozmezí | 19 - 21 : | |
| Četnost v rozmezí | 22 - 24 : | |
| Četnost v rozmezí | 25 - 27 : | |
| Četnost v rozmezí | 28 - 30 : | |
| Četnost v rozmezí | 31 - 33 : | |
| Četnost v rozmezí | 34 - 36 : | |
| Četnost v rozmezí | 37 - 39 : | |
| Četnost v rozmezí | 40 - 42 : | |

1.

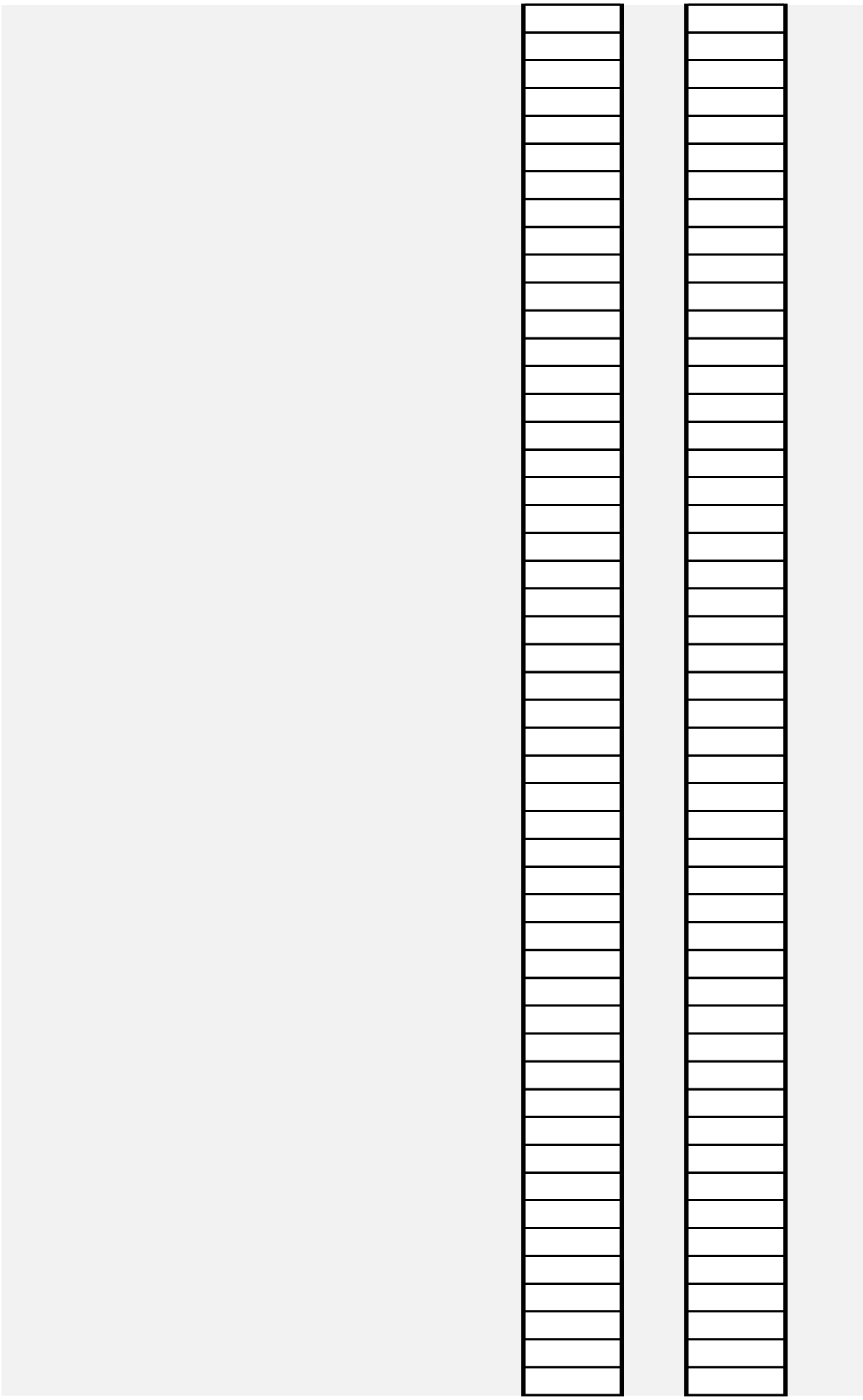

Nyní budeme házet dvanáctistěnnou kostkou a pokusíme se na základě našeho vzorku (daného počter
2. Vygenerujte do oblasti U6:U105 celkem 100 reprezentací hodu dvanáctistěnnou kostkou (1-12).
3. Využijte kombinaci relativního a absolutního odkazu pro výpočet postupných průměrů všech dosavadr
4. Jaký je předpokládaný průměr náhodné veličiny hod kostkou, pokud předpokládáme, že je dodekaedr
5.

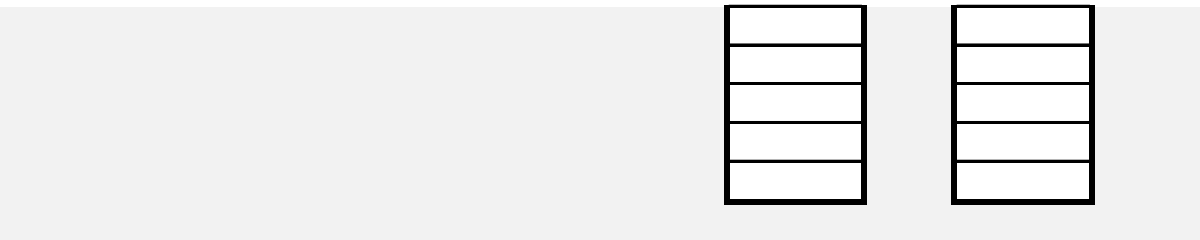

Vytvořte graf s lomenou čárou ukazující, jak konverguje průměrná hodnota se zvyšujícím se počtem ho

Graf:

m hodů) odhadnout střední hodnotu (průměr) náhodné veličiny - hodu kostkou.

ních hodů ve sloupci V.
dokonale pravidelný?
odů kostkou.

| Předpoklad | Hod | Průměr |
|---|---|---|
| | | |